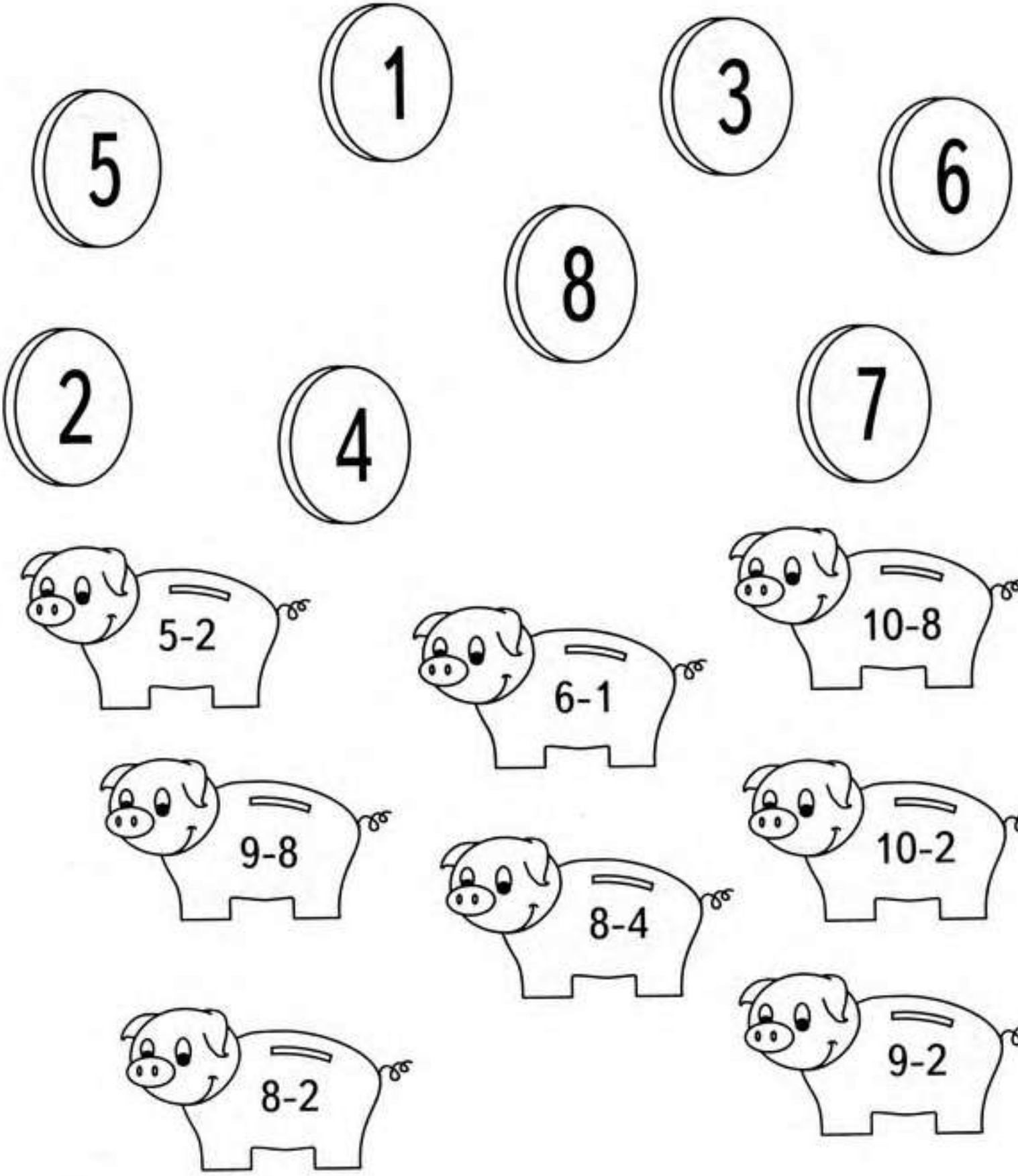
1
3
5
6
8
2
4
7
5-2
10-8
6-1
9-8
10-2
8-4
9-2
8-2

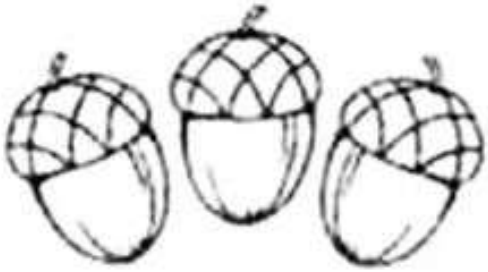
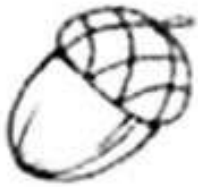
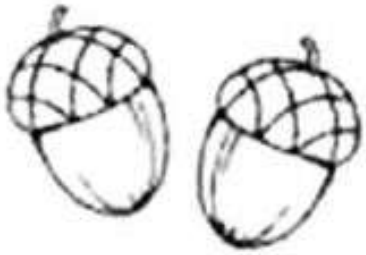

□ - □ = □

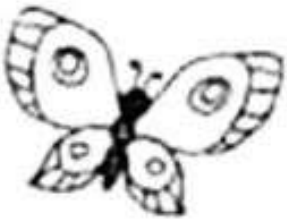
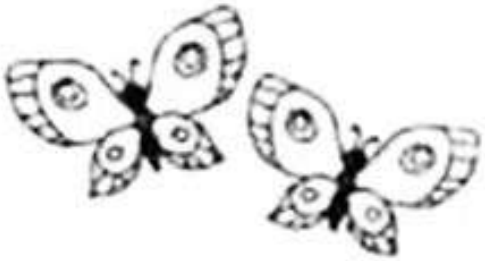
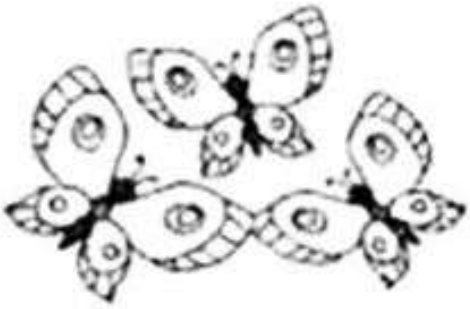

□ + □ = □

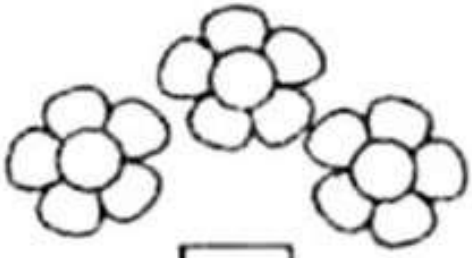
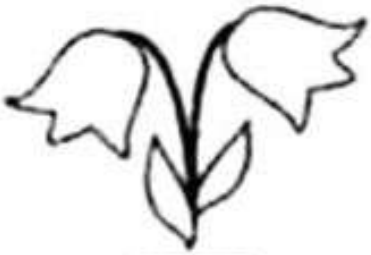
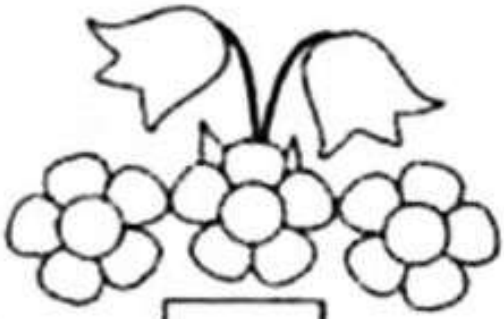

□ + □ = □

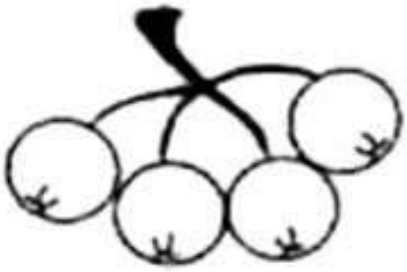
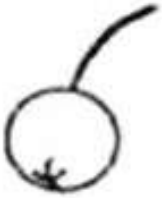
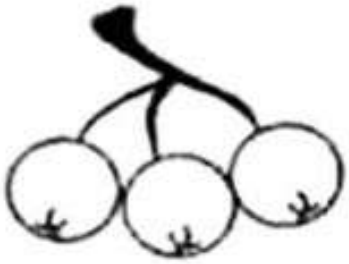

□ − □ = □

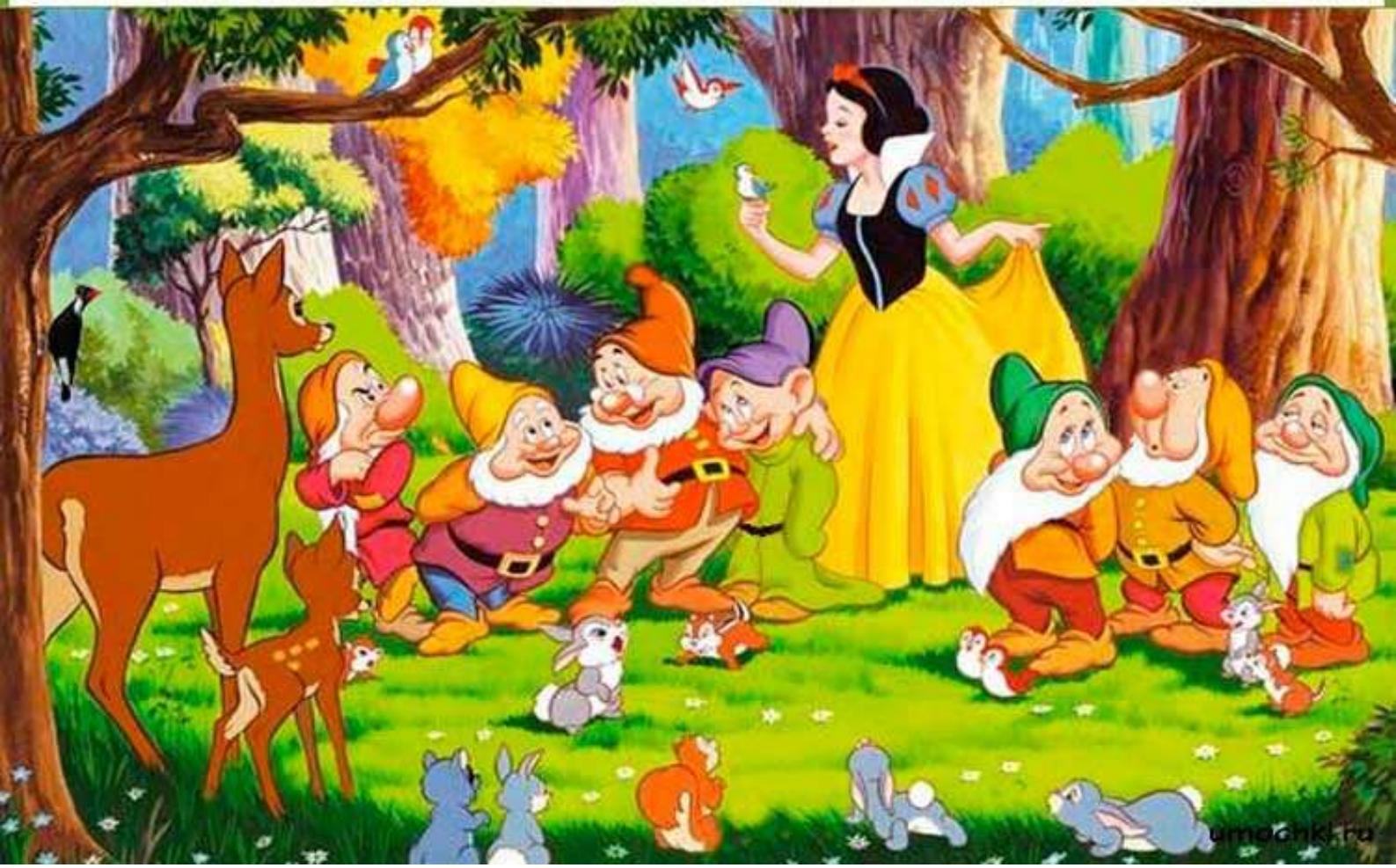

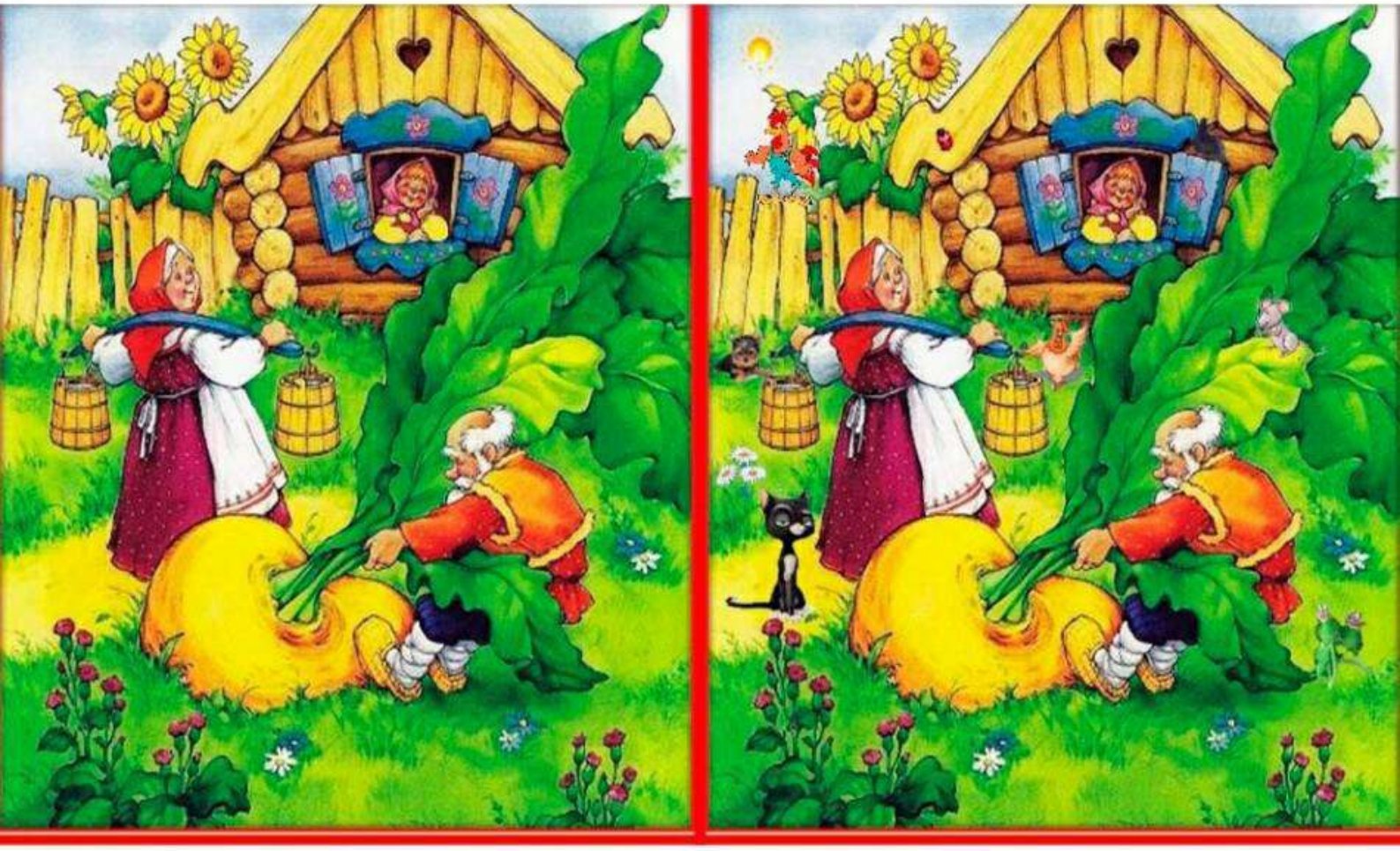

Найди 12 отличий

Найди 10 отличий

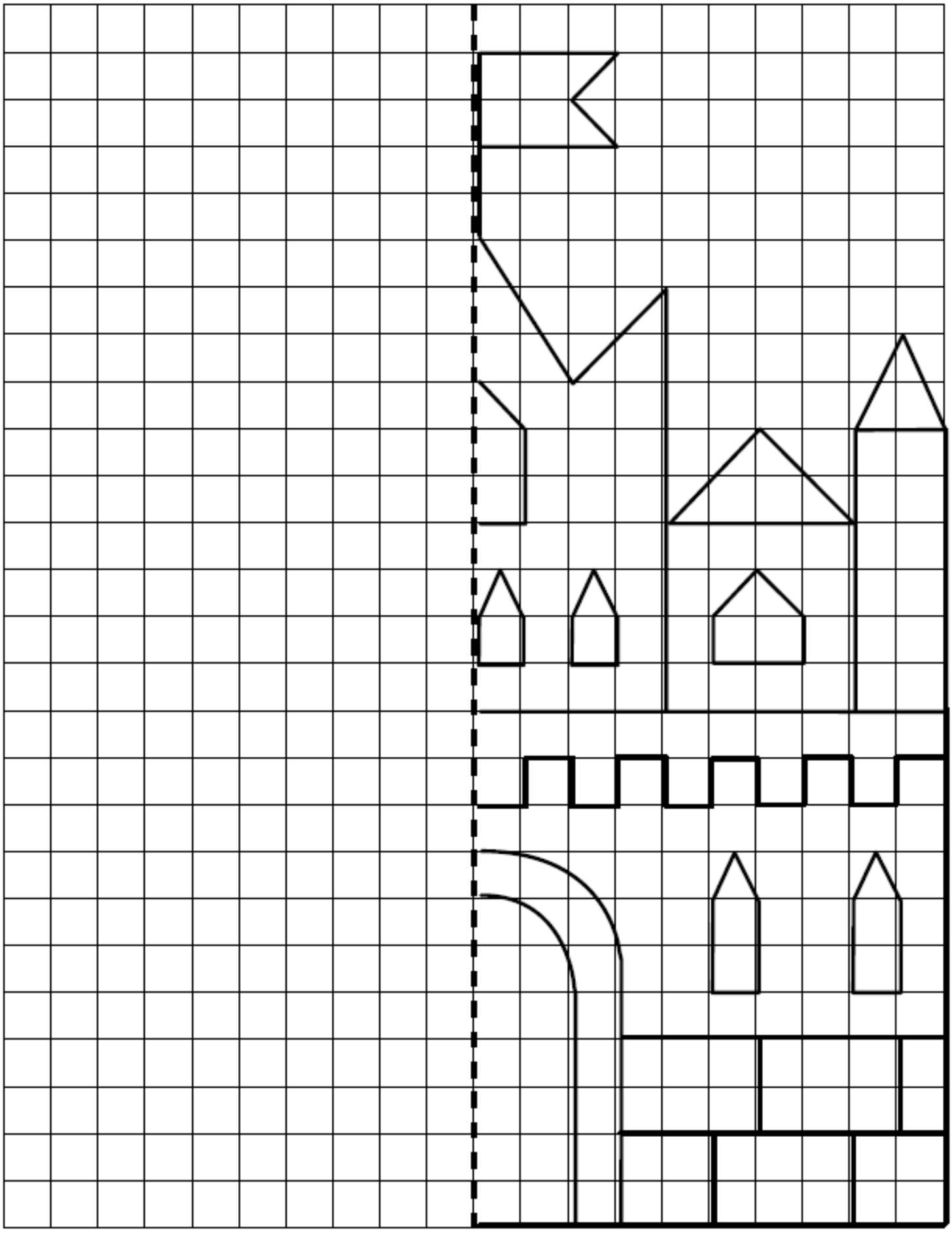

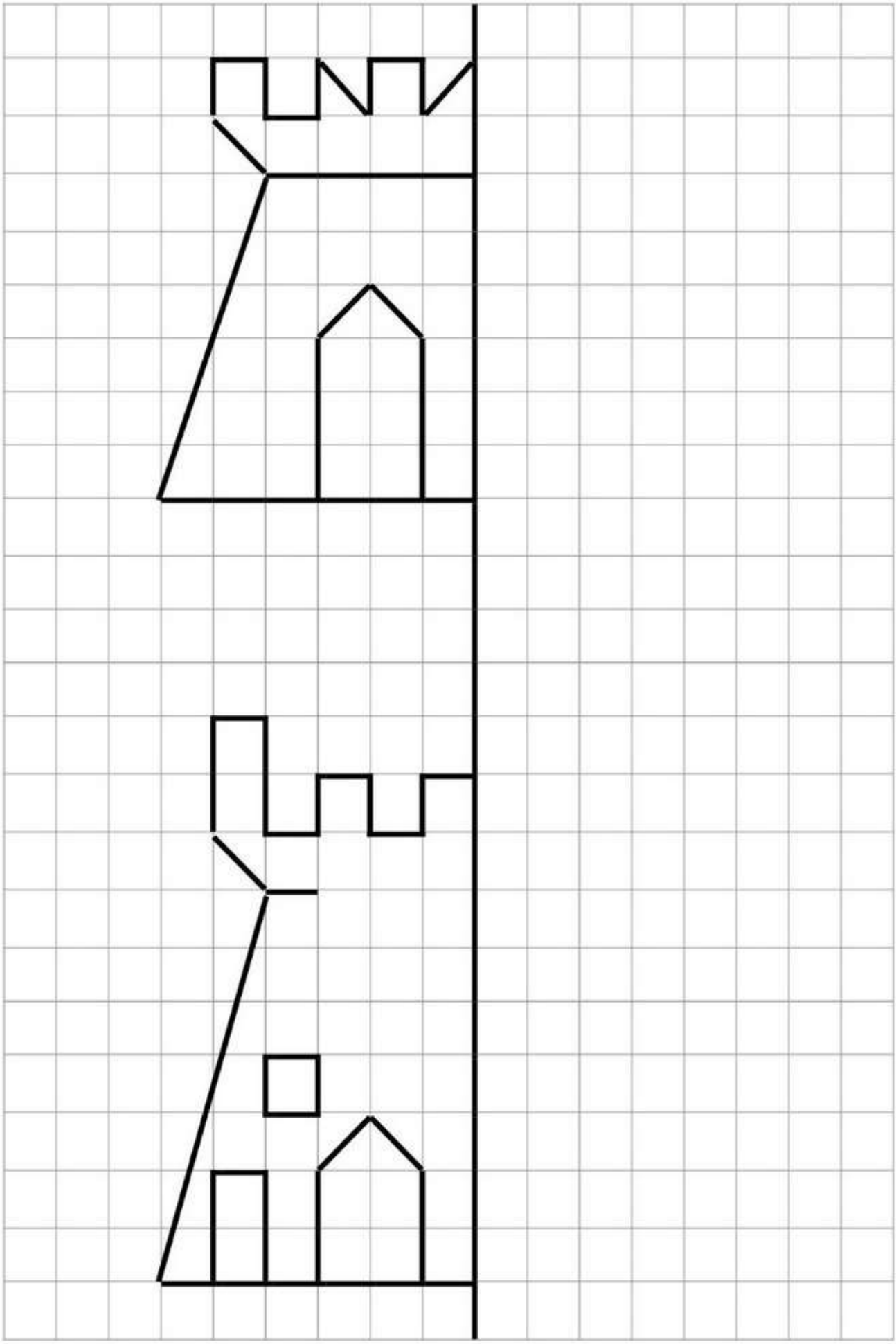

- Дорисуй замок по клеточкам.

**3** Составь задачи по кратким записям и реши их.

Было 7 .

Разбили 3 .

Сколько осталось?

| | | | = | |
|---|---|---|---|---|

**Ответ:** осталось

стакана.

Было 4 .

Принесли ещё 4 .

Сколько всего ?

| | | | = | |
|---|---|---|---|---|

**Ответ:** всего

книг.

**4**

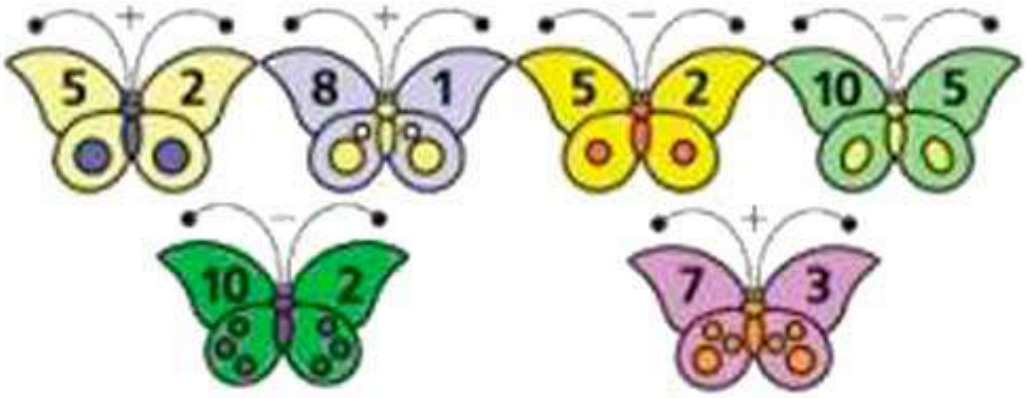

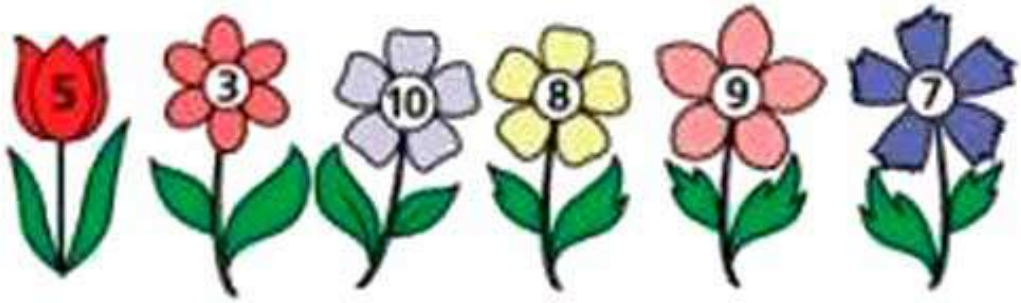

На какой цветок сядет каждая бабочка? Соедини линиями цветки и бабочек.

Реши задачи на сложение и запиши их решения.

В аквариуме жили три рыбки. К ним пустили ещё двух. Сколько рыбок стало в аквариуме?

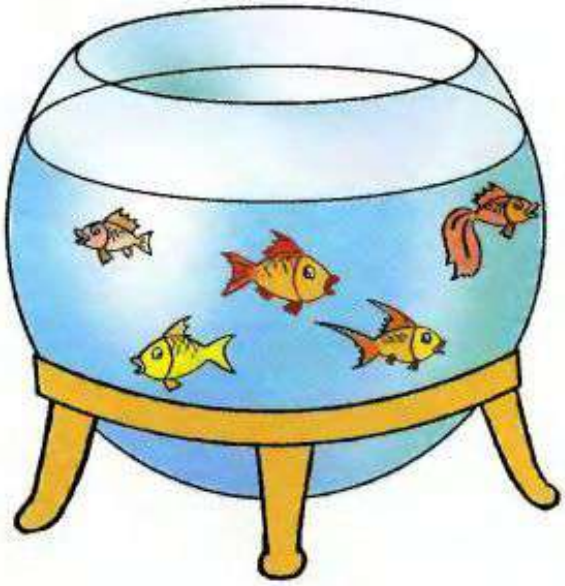

| | | | | |
|---|---|---|---|---|
| | + | | = | |

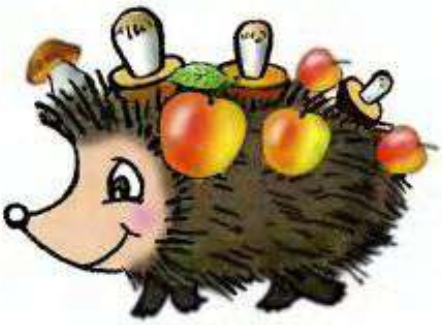

Ёжик нёс четыре гриба и четыре яблока. Сколько всего предметов нёс на своих иголках ёжик?

| | | | | |
|---|---|---|---|---|
| | + | | = | |

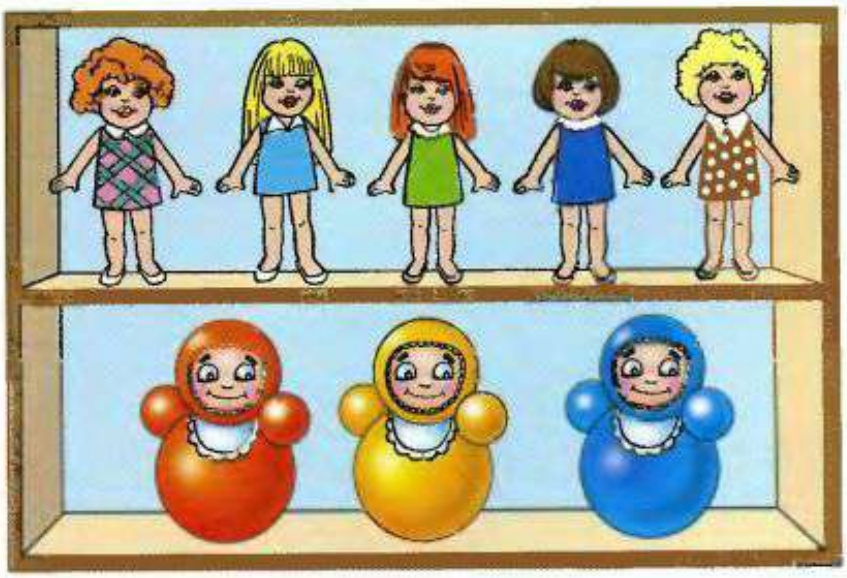

На полках стояли пять кукол и три неваляшки. Сколько всего игрушек стояло на полках?

| | | | | |
|---|---|---|---|---|
| | + | | = | |

michutka.3dn.ru